2. SINIF

7. Hafta Fasikül
2020-2021 Eğitim-Öğretim Yılı

YERKÖY İLÇE MİLLİ EĞİTİM MÜDÜRLÜĞÜ

EVDE EĞİTİM
E-FASİKÜL' DE

YERKÖY ARGE

Yerköy İlçe Milli Eğitim Müdürlüğünün uzaktan eğitim sürecinde öğrencilerimiz için hazırladığı destek hizmetidir.

http://yerkoy.meb.gov.tr

Yerköy İlçe Millî Eğitim Müdürlüğü

Mehmet DURMAZ
İlçe Milli Eğitim Müdürü

Meliha ÖZDEN
Necmettin SAGLAM
Şube Müdürleri

M.Suat ATİLA
Koordinatör ve Grafik Tasarım

Hazırlayanlar

Hanife KARACA	Mehmet Akif Ersoy Ortaokulu
Özgül DOĞAN	Sekili Şht. Osman Pekşen İlkokulu
Akın KILINÇ	Şht. İbrahim Yıldız İlkokulu
Cemal ŞEN	Şht.Muhammed Ali Ocak İlkokulu
Fatih DURAK	TOKİ Şht. Ali Salmanlı İlkokulu
Serkan SAVAŞ	Şht.Muhammed Ali Ocak İlkokulu

TÜRKÇE

TÜRKÇE GENEL DEĞERLENDİRME

1. alt - üst
Yukarıdaki kelimeler arasındaki anlam ilişkisi aşağıdakilerden hangisidir?
A. Zıt anlamlı kelimeler
B. Eş anlamlı kelimeler
C. Sesteş kelimeler

2. faydalı
Yukarıdaki kelimenin zıt anlamlısı aşağıdakilerden hangisidir?
A. yararlı B. sağlıklı C. zararlı

3. hızlı
Yukarıdaki kelimenin zıt anlamlısı aşağıdakilerden hangisidir?
A. süratli B. yavaş C. Geniş

4. "Hakan kalemini kaybetti."
Yukarıdaki cümlede altı çizili kelimenin zıt anlamlısı hangisidir?
A. unuttu B. aldı C. buldu

5. "Savaş sona erince ..... ilân edildi."
Noktalı yere gelecek kelime "savaş" kelimesinin zıt anlamlısıdır.
Noktalı yere hangisi gelmelidir?
A. barış
B. dostluk
C. anlaşma

6. Aşağıdaki kelimelerden hangisi zıt anlamlı değildir?
A. zayıf - şişman
B. iyi - kötü
C. imkansız - zor

7. Küçük karınca yorulmuş.
Renkli yazılmış kelimelerden hangisinin zıt anlamlısı vardır?
A. mavi
B. kırmızı
C. yeşil

8. Aşağıdaki cümlelerin hangisinde zıt anlamlı kelimeler bir arada kullanılmıştır?
A. Havalar ısınınca çiçekler açtı.
B. Efe soruların bazılarını doğru, bazılarını yanlış yaptı.
C. Çok eski zamanlarda

9. Öğretmen
Yukarıdaki kelimenin eş anlamlısı hangisidir?
A. talebe
B. sınıf
C. muallim

10. Öğretmeni, iyi geçinmeleri için çocuklara nasihat etti.
Renkli yazılmış kelimenin eş anlamlısı hangisidir?
A. emir
B. öğüt
C. akıl

11. Dedem benden bir talepte bulundu.
Renkli yazılmış kelimenin yerine hangisi yazılırsa cümlenin anlamı değişmez?
A. emir B. istek C. görev

TÜRKÇE

12. Yaşamım boyunca herkese iyilik yaptım.
Renkli yazılmış kelimenin eş anlamlısı hangisidir?
A. hayatım
B. yıllarım
C. gençliğim

13. Çocuklar! Beslenirken faydalı yiyecekleri tercih etmeliyiz.
Renkli yazılmış kelimenin eş anlamlısı hangisidir?
A. yararlı
B. güzel
C. besleyici

KOŞUYORUM

Bir gün Temel işe yetişmek için parktaki çimenlerin üzerinden koşuyormuş.
Temel'i gören park bekçisi:
- Tabelayı görüyor musun(1)
- Çimlerde yürümeyiniz yazıyor.
Temel
- Yürümüyorum zaten koşuyorum.

14-16. soruları metne göre cevaplayınız.

14. Temel niçin koşuyormuş?
A. Okula yetişmek için.
B. Arkadaşına yetişmek için.
C. İşe yetişmek için.

15. Tabelada ne yazıyormuş?
A. Çimlerde oturmayınız.
B. Çimlerde yürümeyiniz.
C. Çimlerde koşmayınız.

16. Metinde (1) numaralı yere hangi noktalama işareti gelmelidir?
A. (.) B. (?) C. (!)

17. Aşağıdaki kelimelerden hangisi sözlükte diğerlerinden sonra yer alır?
A. dere
B. lira
C. nane

18. 1. kümes 2. patik 3. harita
Yukarıdaki kelimeler sözlükteki sıralarına göre sıralandıklarında hangisi son sırada yer alır?
A. 1 B. 2 C. 3

19. Aşağıdaki kelimelerden hangisi üç harf ve bir heceden oluşmuştur?
A. kamera
B. balkan
C. göl

20. Aşağıdaki kelimelerden hangisinin ikinci hecesi üç harflidir?
A. yolculuk
B. kitapçı
C. kulübe

21. Aşağıdaki cümlelerin hangisinde zıt anlamlı kelimeler bir arada kullanılmıştır?
A. Az veren candan, çok veren maldan verir.
B. Kızılay kara gün dostudur.
C. Damlaya damlaya göl olur.

TÜRKÇE

22. "Özel isimlerin yanına gelen ekler kesme işareti ile ayrılır."
Aşağıdakilerden hangisinde hata yapılmıştır?
A. Osman'ın
B. Kema'lin
C. Cemal'in

23. Aşağıdaki cümlelerin hangisinde özel isim yanlış yazılmıştır?
A. Bugün Ömer'i okulda görmedim.
B. Annesi Zeynep'i uyardı.
C. Orhan bursa'da oturuyor.

24. Bitmiş cümlelerin sonuna ..... konur.
Cümlesinde noktalı yere hangisi gelmelidir?
A. virgül (,)
B. nokta (.)
C. İki nokta (..)

25. Sinan çok yorulmuştu ..... dinlenecek zamanı yoktu.
Cümlesinde noktalı yere hangisi gelmelidir?
A. veya
B. ancak
C. için

26. Osman ..... ders çalışır,
..... oyun oynardı.
Cümlesinde noktalı yerlere sırasıyla hangileri gelmelidir?
A. önce - sonra
B. sonra - önce
C. sonra - veya

27. Erkan az önce ..... çıktı.
Cümlesinde noktalı yere hangisi gelemez?
A. yukarı
B. dışarı
C. içeri

28. Akşam ne yiyeceğiz( )
Cümlesinin sonuna hangi noktalama işareti gelmelidir?
A. Nokta (.)
B. Soru İşareti (?)
C. Ünlem İşareti (!)

29. Aşağıdakilerden hangisi cümle sonunda kullanılmaz?
A. Ünlem (!)
B. Nokta (.)
C. Virgül (,)

30. Aşağıdaki cümlelerin hangisinde virgül yanlış yerde kullanılmıştır?
A. Kimse sevmez yaramaz, kavgacı çocukları.
B. Eski, ayakkabılarını çıkardı.
C. Murat lunaparkta atlıkarıncaya, dönme dolaba ve gondola bindi.

31. Aşağıdaki tarihlerin hangisinin yazımı doğrudur?
A. 29 ekim 1920
B. 23 nisan 1923
C. 19 Mayıs 1919

32. Demet Sokak, kiraz mahallesi, Atakum/Samsun
Yukarıdaki adresin hangi bölümünde yazım yanlışlığı vardır?
A. sokak B. mahalle C. şehir

TÜRKÇE

33. Aşağıdaki bayram isimlerinin hangisinin yazımında yanlışlık yapılmamıştır?
A. Ulusal Egemenlik ve Çocuk Bayramı'nı coşkuyla kutladık.
B. Cumhuriyet bayramı'nın yıldönümü kutlandı.
C. Kurban Bayramın'da köyümü ziyaret edeceğim.

34. Aşağıdaki sözcüklerden hangisi özel isimdir?
A. Miray
B. Patlıcan
C. Zebra

35. "Ahmet yarışmada ..... olmuş?
Yukarıdaki cümlede noktalı yere aşağıdakilerden hangisi gelmelidir?
A. ikinci
B. kaçıncı
C. sonuncu

Cevap Anahtarı

1.A	19.C
2.C	20.B
3.B	21.A
4.C	22.B
5.A	23.C
6.C	24.B
7.A	25.B
8.B	26.A
9.C	27.C
10.B	28.B
11.B	29.C
12.A	30.B
13.A	31.C
14.C	32.B
15.B	33.A
16.B	34.A
17.C	35.B
18.B	

MATEMATİK

MATEMATİK 1.HAFTA ÇALIŞMA SORULARI

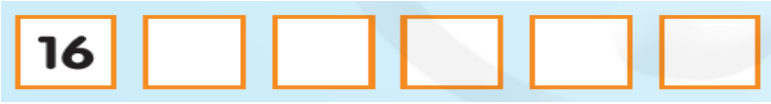

1) Yukarıdaki kutulara ileriye doğru dörder ritmik sayma yazılıyor.
Bu kutulara aşağıdaki sayılardan hangisi yazılamaz.

A) 24 B) 33 C) 36

2)Onlar basamağında 6 olan en büyük sayı hangisidir?

A) 60 B) 96 C) 69

3) 2 deste kalemin 7 tanesi kaybolursa geriye kaç kalem kalır?

A) 20 B) 9 C) 13

4) 7 birlik ve 4 onluktan oluşan sayı kaçtır?

A) 74 B) 47 C) 11

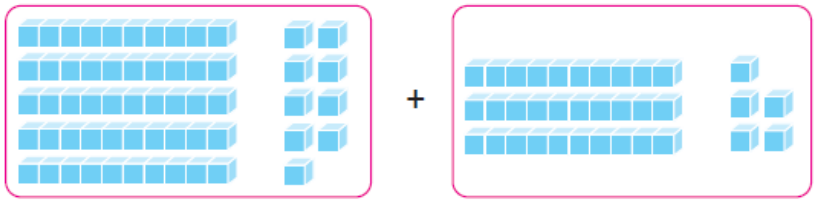

5) Yukarıda modellenen toplama işleminin sonucu kaçtır?

A) 84 B) 94 C) 90

6)Mine, 48 sayfa kitabın 29 sayfasını okudu. Geriye kaç sayfa kaldı?

A) 19 B) 20 C) 25

MATEMATİK

7)

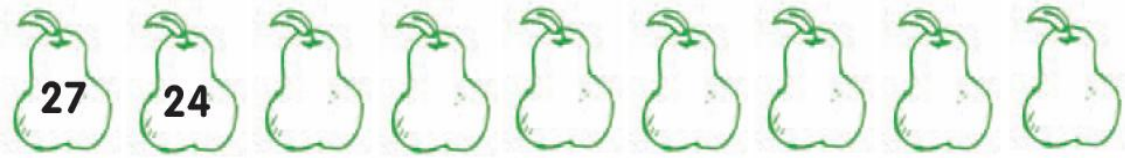

Üçer geriye doğru ritmik saymada boş bırakılan yerleri doldurunuz.

8)Aşağıdaki sayıları büyükten küçüğe doğru sıralayınız.

30, 23, 45, 67, 99, 27, 6

……

9)Aşağıdaki sayıları "büyüktür, küçüktür, eşittir"ifadelerini yazarak karşılaştırınız.

94 ……..89 35……35

60……..80

10)Aşağıda çözümlenmiş olarak verilen sayıları yazınız.

5 onluk + 2 birlik =……..9 onluk + 5 birlik =……6 birlik + 3 onluk =……

MATEMATİK

MATEMATİK 2.HAFTA ÇALIŞMA SORULARI

1. Aşağıdaki işlemlerin sonuçlarını tahmin ediniz. Tahmininizi gerçek sonuçlar ile karşılaştırınız. Noktalı yerlere yazınız.

İşlem	Tahmini Sonuç	Gerçek Sonuç	Fark
15 +17 ?	En yakın onluk ..... En yakın onluk + ...	..... + ...	..... – ....
48 + 26 ?	En yakın onluk ..... En yakın onluk + ...	..... + ...	..... – ....

2. Aşağıda toplama işlemlerini zihinden yapınız. Sonucu 5 onluk olan seçeneği işaretleyiniz.

A) 20 + 30 B) 40 + 20 C) 50 + 30

3. Aşağıdaki işlemlerde verilmeyen sayıları bulunuz.

[.....] – 32 48	53 – [.....] 25	[.....] + 64 86	71 + [.....] 99

4. Aşağıdaki ifadelerden doğru olanın başına (D) ve yanlış olanın başına (Y) harfi koyunuz.

(....) Eksileni bulmak için , çıkan ile farkı toplarız.
(....) 10 + 20 işleminin sonucu 4 onluk eder.
(....) Su,süt,benzin,limonata gibi maddelere sıvı maddeler denir.
(....) Bir deste 12 ' ye eşittir.
(....) Toplama ve çıkarmada,sonucu tahmin ederken, sayıları en yakın onluğa yuvarlarız.

5.

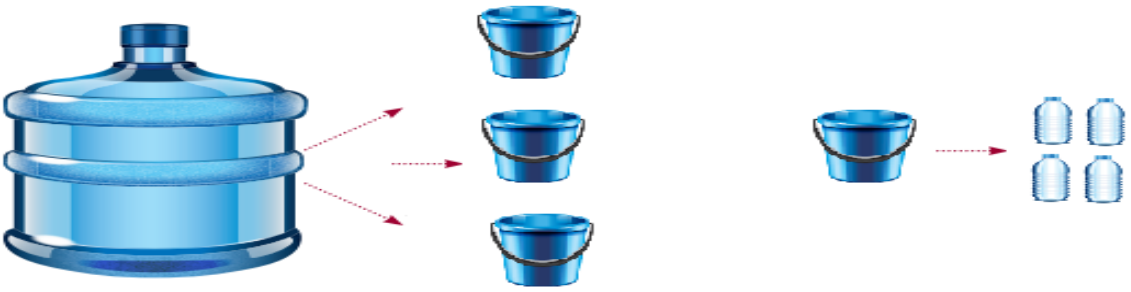

Bir damacana 3 kova su ile dolmaktadır. 1 kova ise 4 pet şişe su ile dolmaktadır. Buna göre 1 damacananın kaç pet şişe su ile dolacağını bulunuz.

MATEMATİK

6. Aşağıdaki eşitliklerden yanlış olanı işaretleyiniz.

A) 46-6 = 30+10

B) 25+13 = 47-10

C) 18+12 = 50-20

7. **Bir bakkal, fırından 78 simit aldı Sabahleyin bu simitlerin 45 tanesini <u>sattı</u>. Öğleden sonra ise 32 tanesini <u>sattı</u>. Geriye kaç simit kaldı?**

8. **Bir belediye otobüsünde 43 yolcu vardı. Durakta 22 yolcu <u>indi</u>. 14 yolcu <u>bindi</u>.**
Otobüste kaç yolcu oldu ?

9. **Fatma Teyze ; marketten <u>3 düzine</u> yumurta aldı.Bu yumurtaların 18 tanesini <u>kırdı</u>. Acaba kaç yumurtası kaldı ?**

10.

Ali	Ayşe	oyuncak	13	15

Yukarıda verilenleri kullanarak bir problem kurunuz ve çözünüz.

Problem:

.....

.....

.....

MATEMATİK

MATEMATİK 3.HAFTA ÇALIŞMA SORULARI

1. 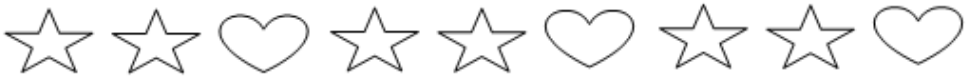

Örüntünün kuralını yaz : _____

2.

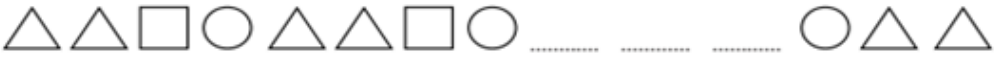

Aşağıda verilen örüntüde boş bırakılan yerleri uygun şekillerle tamamlayınız.

3- 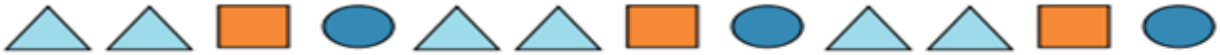

Yukarıdaki geometrik örüntünün kuralı aşağıdakilerden hangisidir? İşaretleyiniz.

A) 2 üçgen, 1 kare, 2 daire
B) 2 üçgen, 1 kare, 1 daire
C) 2 üçgen, 1 daire, 1 kare

4- Aşağıdaki şekillerden hangisi iki eş parçaya simetri eşit olarak ayrılabilir?

a) 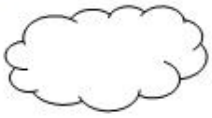

b) 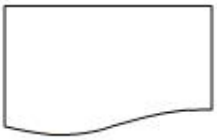

c) 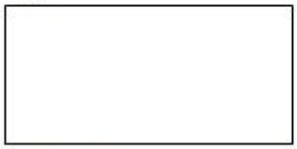

5- 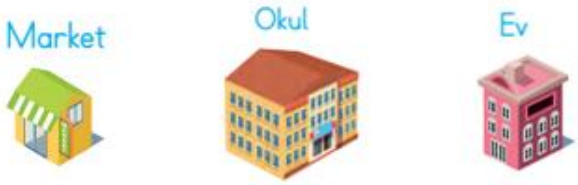

Okulun sağında ..... vardır.

Okulun solunda ..... vardır.

6- Aşağıdaki geometrik örüntülerin kuralını belirleyiniz. Aynı kurala sahip örüntüler oluşturunuz.

1. 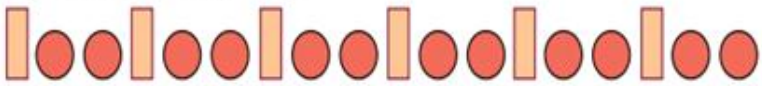

Örüntü Kuralı:.....

Kullanılacak şekiller: △, ■

Örüntü:.....

MATEMATİK

7. 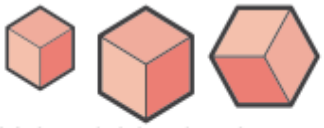

Yukarıdakilerden kaç tanesi küptür?

A) 1 B) 2 C) 3

8. Aşağıdaki geometrik şekilleri özellikleri ile eşleştiriniz. Hangi geometrik şekil eşleştirme dışında kalır?

Köşesizdir.

Kenar sayısı dörttür.

Dört köşesi vardır.

Üçgen

Dikdörtgen

Kare

Daire

A) Kare B) Üçgen C) Daire

9.

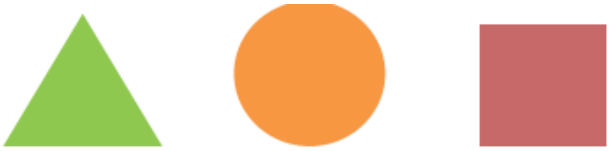

Şekilleri 2 eş parçaya ayır.

10. Aşağıdakilerden hangisi bir geometrik örüntü oluşturur?

A) 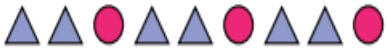

B) 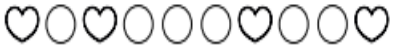

C) 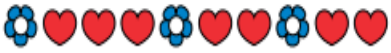

HAYAT BİLGİSİ

1.

a. Aile bireylerinin sorumluluklarını bilmemesi.
b. Sorumsuzluk
c. Ailede iletişim kurarken nazik ve saygılı olmak.
d. Akrabalarla görüşmek.

Yukarıdakilerden hangileri mutlu bir ailenin sergileyeceği davranışlardandır?

A. a-c
B. b-d
C. c-d

2. **Aşağıdakilerden hangisi bir çocuğun sorumluluğu değildir?**

A. Para kazanmak
B. Okula gitmek
C. Ödevlerini yapmak

3. **"Kime dayı deriz?" sorusunun cevabı aşağıdaki seçeneklerden hangisinde verilmiştir?**

A. Annemizin erkek kardeşi.
B. Halamızın eşi
C. Babamızın erkek kardeşi

4. **Aşağıdaki ifadelerden hangisi yanlıştır?**

A. Annemiz odamızı toplarken biz oyun oynamalıyız.
B. Gereksiz yanan lambaları söndürmeliyiz.
C. Dişlerimizi fırçalarken suyu kapatmalıyız.

5.

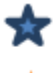
Defterimden sayfaları kopartmam.
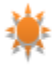
Kalemimi sürekli açarım.
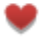
Çantamı yerde sürüklerim.
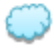
Harçlıklarımı kumbaramda biriktiririm.

Yukarıda verilen davranışlardan hangileri doğrudur?

A. 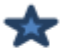 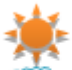
B. 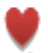 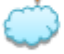
C. 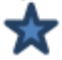 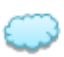

Ayça: Anneciğim, bu hafta sonu ev işlerinde sana yardım edebilir miyim?

Annesi: Tabii yavrum.

6. **Ayça ve annesinin konuşmasına göre, aşağıdakilerden hangisi Ayça'nın özelliğidir?**

A. Yardımsever
B. Bencil
C. Paylaşmasını bilmeyen

7. **Aşağıdakilerden hangisi yakın akrabamız değildir?**

A. Hala
B. Babaanne
C. Komşu

8. **Aşağıdaki seçeneklerin hangisinde çekirdek ailenin üyeleri verilmiştir?**

A. Anne, baba, teyze
B. Anne, baba, çocuk, babaanne
C. Anne. Baba, çocuklar

9. **Aşağıdakilerden hangisi temel ihtiyaçlarımızdandır?**

A. Abur cubur yemek
B. Mont almak
C. Oyuncak almak

10.

- Tablet
- Su
- Spor araba
- Ekmek

Yukarıda verilen maddelerden kaç tanesi ihtiyaçtır?

A. 2
B. 3
C. 4

11. a Aile soyağacı
b. Eski fotoğraflar
c. Sözlük

Zerrin aile geçmişini ve aile büyüklerini merak etmektedir.

Buna göre yukarıda verilenlerin hangilerinden yararlanır?

A. a ve b B. b ve c C. a ve c

12. Zamanımızı verimli kullanmak için ..... yapmalıyız.

Yukarıda verilen cümledeki boşluğa aşağıdakilerden hangisi getirilirse anlamlı bir cümle olur?

A. Cimrilik
B. Plan
C. Sorumsuzluk

13.

	Sayın: Betül Akpınar *Yeşilırmak Caddesi* *Çiçek Sitesi* *Yıldırım\ BURSA*	

Zarf üzerindeki adreste eksik olan bilgi, aşağıdakilerden hangisidir?

A. Mahalle, numara
B. İl, ilçe
C. Apartman, cadde

14. Aşağıdakilerden hangisi toplumu oluşturan en küçük gruptur?

A. Sınıf
B. Kıta
C. Aile

15. " Harcamalarımızı yaparken ..... uygun davranmalıyız."

Yukarıdaki cümlede boş bırakılan yere, aşağıdaki sözcüklerden hangisi getirilmelidir?

A. İstek
B. Bütçemize
C. Zaman

CEVAP ANAHTARI: 1C-2A-3A-4A-5C-6A-7C-8C-9B-10A-11A-12B-13A-14C-15B

HAYAT BİLGİSİ

1. **Sağlıklı büyümek ve gelişmek için aşağıda verilenlerden hangisini yapmalıyız?**
   A. Dengeli ve düzenli beslenmeliyiz.
   B. Cips, çikolata yemeliyiz.
   C. Yatmadan evvel yemek yemeliyiz.

2. 2. sınıfa gidiyorum. Sağlıklı büyümek istiyorum

   Seda'nın söylediği gibi sağlıklı büyüyebilmesi için aşağıdakilerden hangisini yapmaması gerekir?
   A. Dengeli ve düzenli beslenmeli
   B. Az uyumalı.
   C. Spor yapmalı.

3. **Hastalıklardan korunmak için aşağıdakilerden hangisini yapmamız gerekir?**
   A. Çok yemek yemeliyiz.
   B. Az uyumalıyız.
   C. Kişisel bakımımızı yapmalıyız.

4. **Ağız ve diş sağlığımızı korumak için günde en az kaç defa dişlerimizi fırçalamalıyız?**
   A. 4
   B. 2
   C. 1

5. **Kişisel bakımını düzenli yapmayan insanlar için aşağıdakilerden hangisi söylenebilir?**
   A. Sağlıklı olurlar.
   B. Temiz olurlar.
   C. Sık sık hastalanırlar.

6. I. Saçlarımızı taramak.
   II. Film izlemek.
   III. Banyo yapmak.
   IV. Tırnakları kesmek.
   V. Bulaşıkları yıkamak.

   Yanda verilen maddelerden hangileri kişisel bakım ile ilgilidir?
   A. I , II ve V
   B. I, III ve IV
   C. II ve V

7. Aşağıda verilen seçeneklerde verilenlerden hangisi yanlıştır?

A. Kişisel bakımımızı yapmak.
B. Ayda bir tırnaklarımızı kesmek.
C. Yeterli uyumak.

8. Sağlıklı beslenmek için aşağıdakilerden hangisini yapmalıyız?

A. Mevsiminde ve temiz besinler tüketmeliyiz.
B. Hazır gıdalar tüketmeliyiz.
C. Her öğünde pilav yemeliyiz.

9. Besinlerden aldığımız enerjiyi tüketemediğimizde hangi problemle karşılaşabiliriz?

A. Zayıf oluruz.
B. Uzun boylu oluruz.
C. Obeziteye (şişmanlık hastalığına) yakalanırız.

10.

- Spor yapmak
- Dinlenmek
- Dengeli ve düzenli beslenmek
- Sadece hafta sonları banyo yapmak

Yukarıda verilenlerden kaç tanesi sağlıklı yaşamak için gereklidir?

A. 2
B. 3
C. 4

11. Aşağıdakilerden hangisi sağlıklı insanın özelliği olamaz?

A. Beslenmesine dikkat eder.
B. Düzenli spor yapar.
C. Çok fazla yer, az hareket eder.

12. " Vücudumuz için gerekli besinlerin yeteri kadar tüketilmesidir."

Eylem, aşağıdakilerden hangisinin tanımını yapmıştır?

A. Sağlıksız beslenme
B. Dengeleme beslenme
C. Düzensiz beslenme

13. Yumurta, peynir, süt, bal gibi besinleri hangi öğünde tüketiriz?

A. Kahvaltı
B. Öğle yemeği
C. Akşam yemeği

14. Aşağıdaki akşam yemeği öğünlerinden hangisi, dengeli beslenme öğününe uygundur?

A. Çorba, pilav, makarna.
B. Patates kızartması, makarna, kola.
C. Çorba, etli fasulye, salata.

15. Dengeli ve düzenli beslenmek için günde en az kaç ana öğün yemek yemeliyiz?

A. 3 B. 4 C. 5

16. "Gülçin'in annesi her gün kızına iki bardak süt içirmektedir"
Her gün iki bardak süt içen Gülçin için aşağıdakilerden hangisi söylenebilir?

A. Kemikleri ve dişleri sağlıklı olur.
B. Dişleri çürür.
C. Kemikler zayıf olur.

17. Aşağıda verilen seçeneklerden hangisi uykunun sağladığı faydalardan değildir?

A. Hafızayı güçlendirir.
B. Cildi solgunlaştırır.
C. Vücudumuzu güçlendirir.

18. Aşağıda verilen gıdalardan hangisi vücudumuz için faydalı bir besindir?

A. Elma
B. Bal
C. Çikolata

19.

Aysel: köfte, makarna ve pilavdan başka yemek yemem.

Efekan: yemek yemeden duramıyorum. Sürekli kilo alıyorum.

Elif: Yiyeceklerden yeteri kadar ve mevsiminde tüketirim.

Yukarıdaki çocuklardan hangilerinin beslenme ile ilgili tutumu yanlıştır?

A. Elif-Efekan
B. Aysel-Elif
C. Aysel-Efekan

Sebze ve meyveleri mevsiminde tüketmek sağlıklı büyümek ve gelişmek için önemli bir davranıştır.

20.

Aşağıda verilen mevsim-besin eşleştirmelerinden hangisi yanlıştır?

A. Portakal-kış
B. Kavun-yaz
C. Domates-kış

CEVAP ANAHTARI:

1A-2B-3C-4B-5C-6B-7B-8A-9C-10B-11C-12B-13A-14C-15A-16A-17B-18C-19C-20C

İNGİLİZCE

FIRST TERM REVISION ACTIVITIES

ASK AND ANSWER

	How old are you?	I'm seven years old.

MATCH THEM

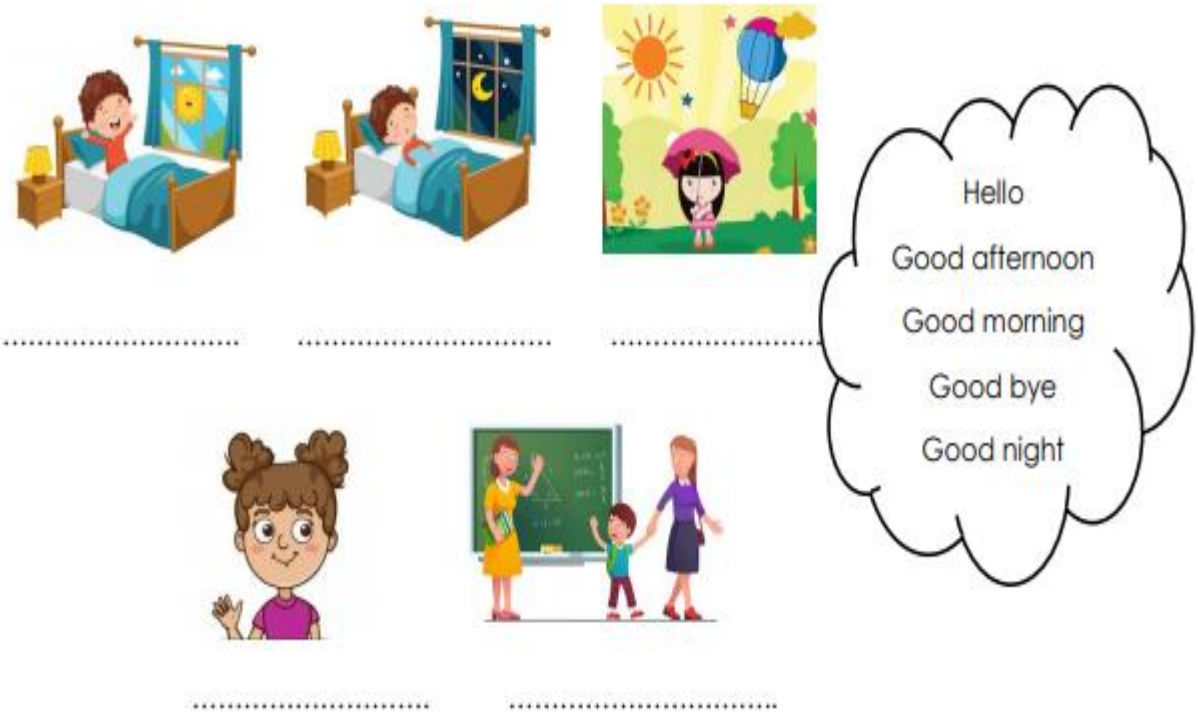

İNGİLİZCE

WRITE THE WORDS UNDER THE CORRECT PICTURES

Sit	left	Draw	Open	Cut	Stand	right	Close	Stick	Paint

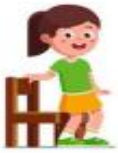

.....up

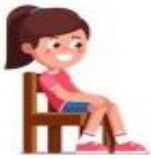

..... down

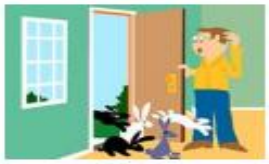

.....the door

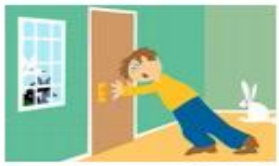

..... the door

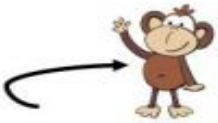

Turn.....

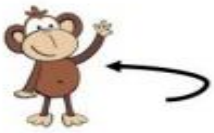

Turn.....

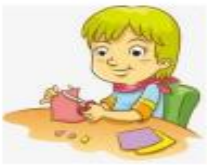

..... the paper

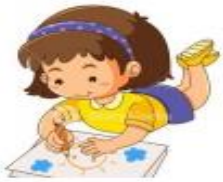

.....

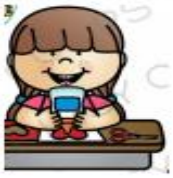

.....

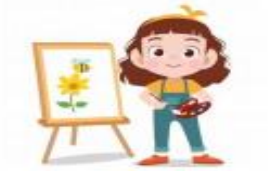

.....

MATCH THEM

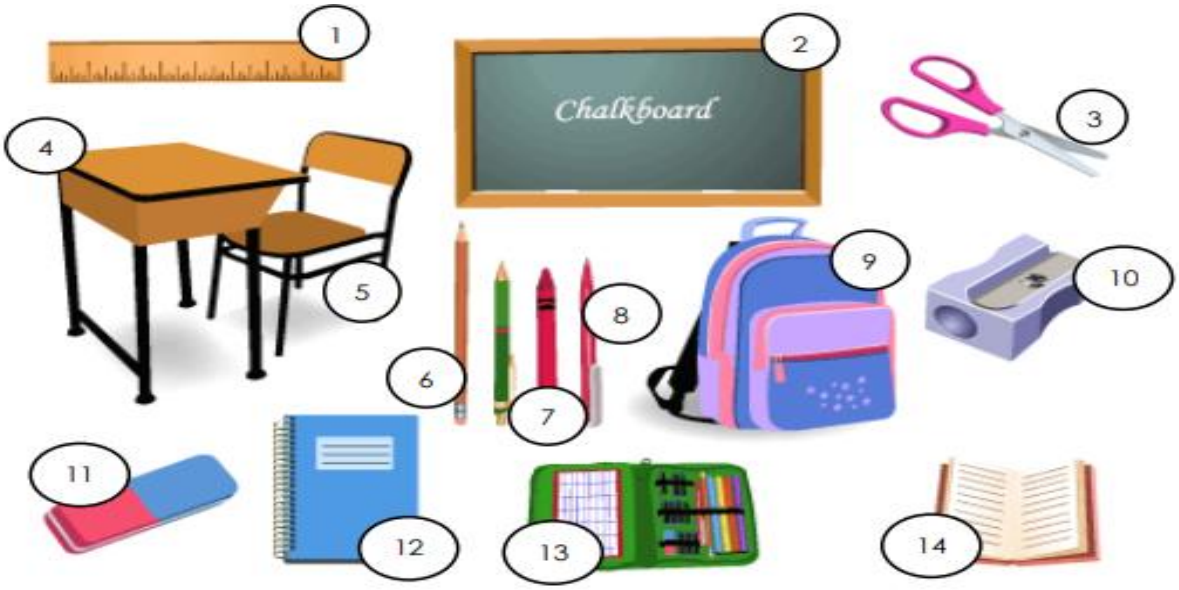

notebook	board	crayon	pencil case	scissors	book	pencil sharpener
desk	pen	ruler	chair	school bag	eraser	pencil

İNGİLİZCE

COLOR AND WRITE I like..... / I don't like.....

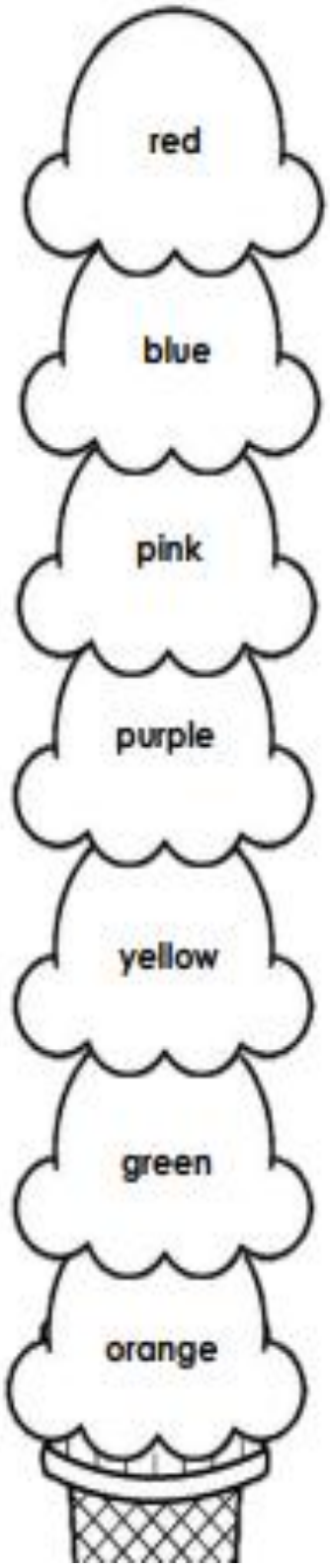

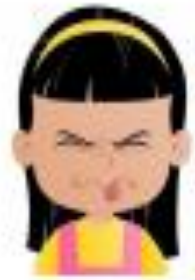

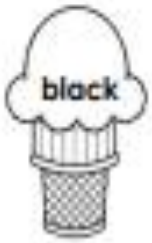

.....

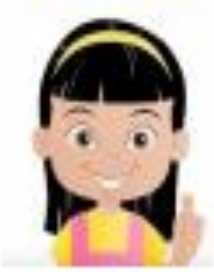

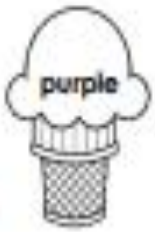

.....

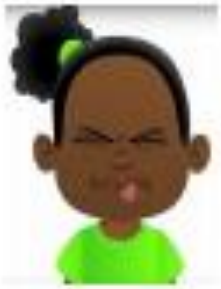

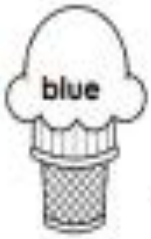

.....

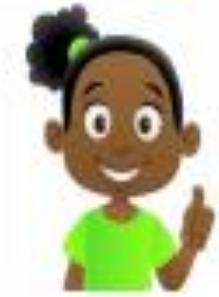

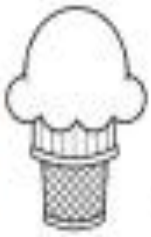

..... yellow.

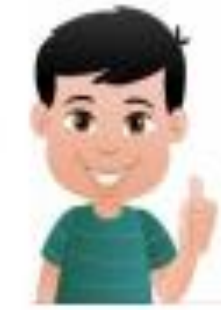

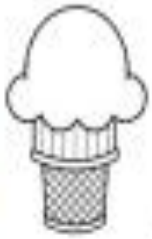

..... orange.

İNGİLİZCE

L	O	O	K	U	C	L	O	S	E
I	I	E	P	O	I	N	T	G	D
Y	T	U	R	N	R	I	G	H	T
H	U	X	L	I	S	T	E	N	I
A	N	S	T	A	N	D	U	P	M
D	R	A	W	Q	W	R	I	T	E
Q	Q	E	S	T	I	C	K	H	E
C	O	L	O	U	R	O	P	E	N
T	C	S	I	T	D	O	W	N	D
R	T	U	R	N	L	E	F	T	K

1. 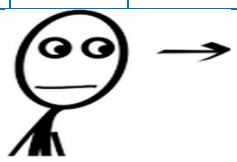

2. 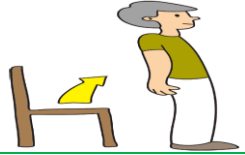

3. 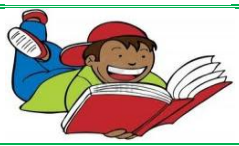

4. 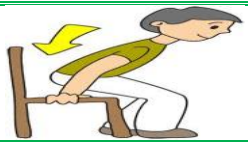

5. 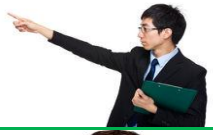

6. 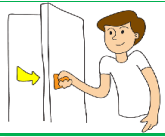

7. 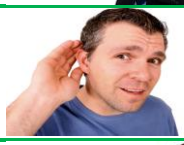

8. 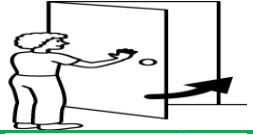

9. 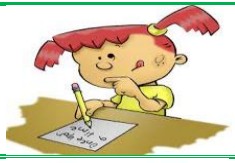

10. 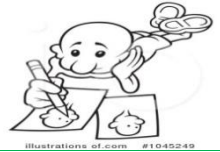

11. 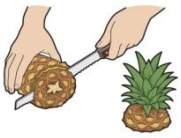

12. 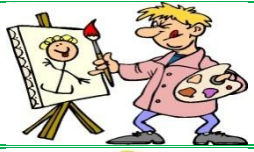

13. 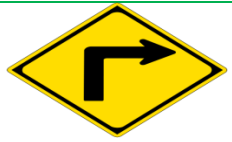

14. 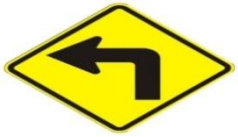

İNGİLİZCE

FIRST TERM REVISION

1

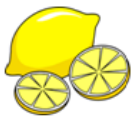

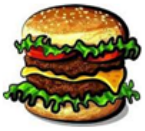

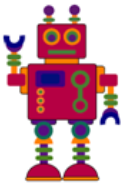

Seçeneklerde verilen eşleştirmelerden hangisi yanlıştır ?

lemon A) hamburger B) telephone C)

2

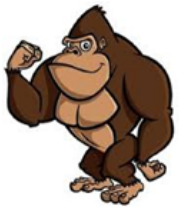

This is a.....

A) penguin
B) gorilla
C) zebra

3 Aşağıdakilerden hangisi taşıt değildir ?

A) helicopter B) cake C) train

4

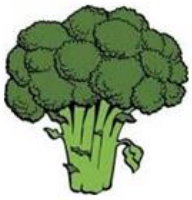

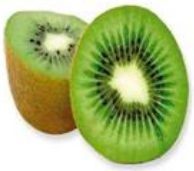

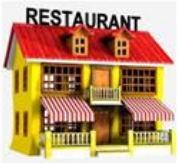

Aşağıdakilerden hangisi diğerlerinden farklıdır?

A) broccoli B) kiwi C) restaurant

5

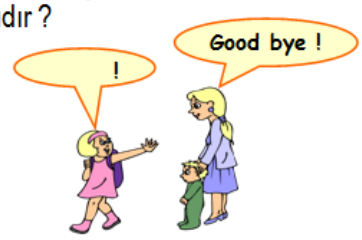

Konuşma balonunda boş bırakılan yere hangisi yazılmalıdır ?

A) Hello
B) Bye Bye
C) Hi

6

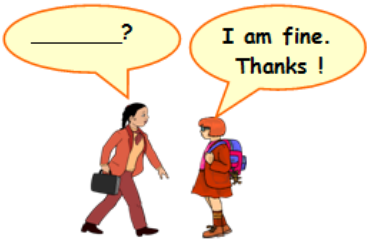

Konuşma balonunda boş bırakılan yere hangisi yazılmalıdır ?

A) How are you
B) I am Neşe
C) Hello

7

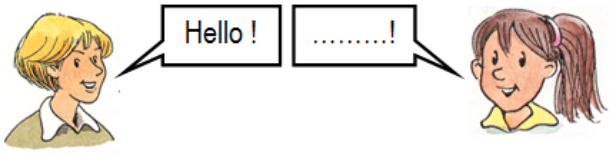

Gamze Efe'yi nasıl selamlar ?

A) Hi B) Thanks C) Please

8

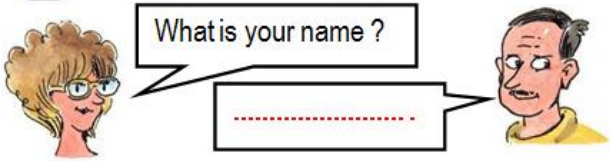

Soruya uygun cevabı bulunuz.

A) I am fine,thanks.
B) My name is Ömer
C) Hello

9

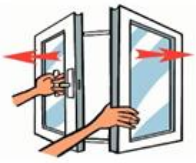

Kübra'nın pencereyi açması için ne söylenmelidir ?

A) Open the window.
B) Close the window.
C) Open the door.

10

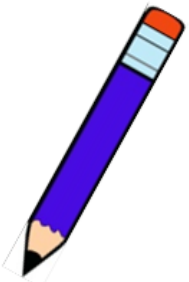

What is it ?

A) book
B) pencil
C) eraser

11

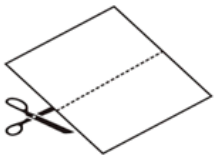

Doğru seçeneği işaretleyiniz ?

_____the paper.

A) open
B) cut
C) look

12 Sit ..... .

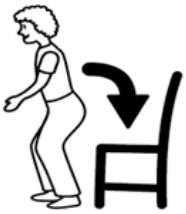

A) up
B) down
C) say

13 Ecrin :..... ?
Sude :I am eight.

Karşılıklı konuşmada boş bırakılan yer seçeneklerden hangisiyle tamamlanabilir ?

A) How are you ?
B) What is that ?
C) How old are you?

14 Yandaki toplama işleminin sonucu kaçtır ?

$$\begin{array}{r} 6 \\ +\ 4 \\ \hline ? \end{array}$$

A) eight
B) nine
C) ten

15

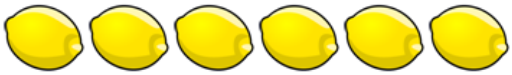

Elif : ..... lemons are there ?
Sıla : There are six lemons.

A)What color B)How many C)Where

16 three - four - five - ?

Sıralamaya göre " ? " olan yere hangi sayı getirilmelidir ?

A) seven B) six C) eight

17

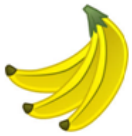

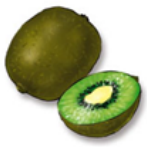

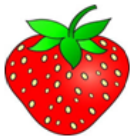

Aşağıdaki meyvelerden hangisinin rengi yanlış yazılmıştır ?

A) black B) green C) red

18

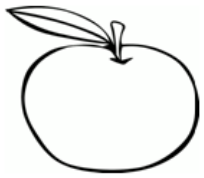

Hangi renk elma olmaz ?

A) red
B) blue
C) green

19

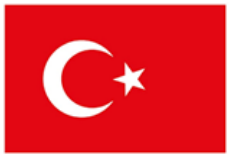

What color is our flag ?

A) red and white
B) pink and blue
C) grey and green

20

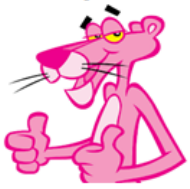

".....Panther."boşluğa aşağıdakilerden hangisi getirilirse çizgi film karakterini doğru tahmin etmiş oluruz ?

A) brown
B) black
C) pink